Indian maps for SSLC exam

Kaviraj Jidage

GHS Gadikeshwar
Dist: Kalaburagi
Gmail: sjkaviraj@gmail.com

ಭಾರತದ ನಕಾಶೆ ಬಿಡಿಸಿ ಭಾಗಗಳನ್ನು ಗುರುತಿಸುವಿಕೆ

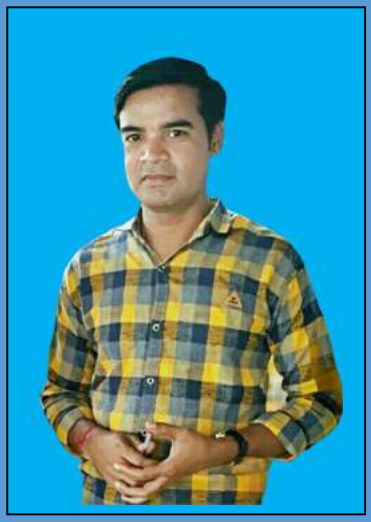

Kaviraj Jidage

DOWNLOADED FROM scoringtarget.com

Click here for more notes

1.

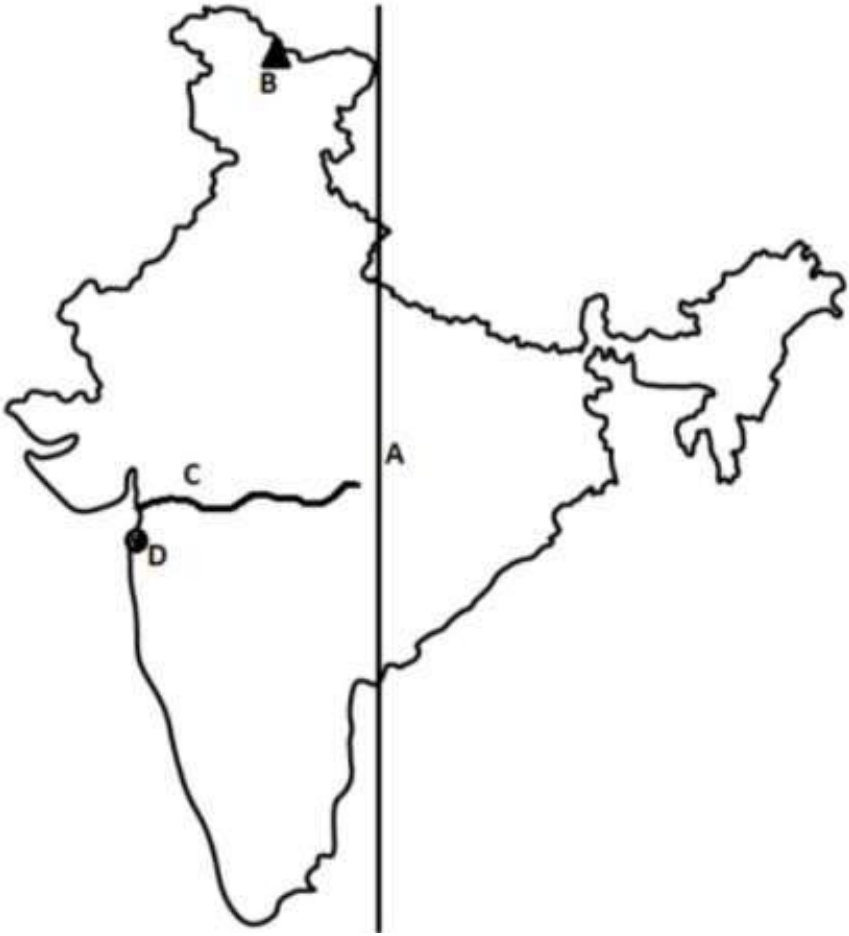

ಭಾರತದ ನಕಾಶೆ ಬಿಡಿಸಿ ಕೆಳಗಿನವುಗಳನ್ನು ಗುರುತಿ

A) $82_{1/2}$ ಪೂರ್ವ ರೇಖಾಂಶ

C) ನರ್ಮದಾ ನದಿ

B) ಕೆ 2 ಶಿಖರ

D) ಮುಂಬಯಿ

Downloaded from scoringtarget.com

Click here for more notes

2.

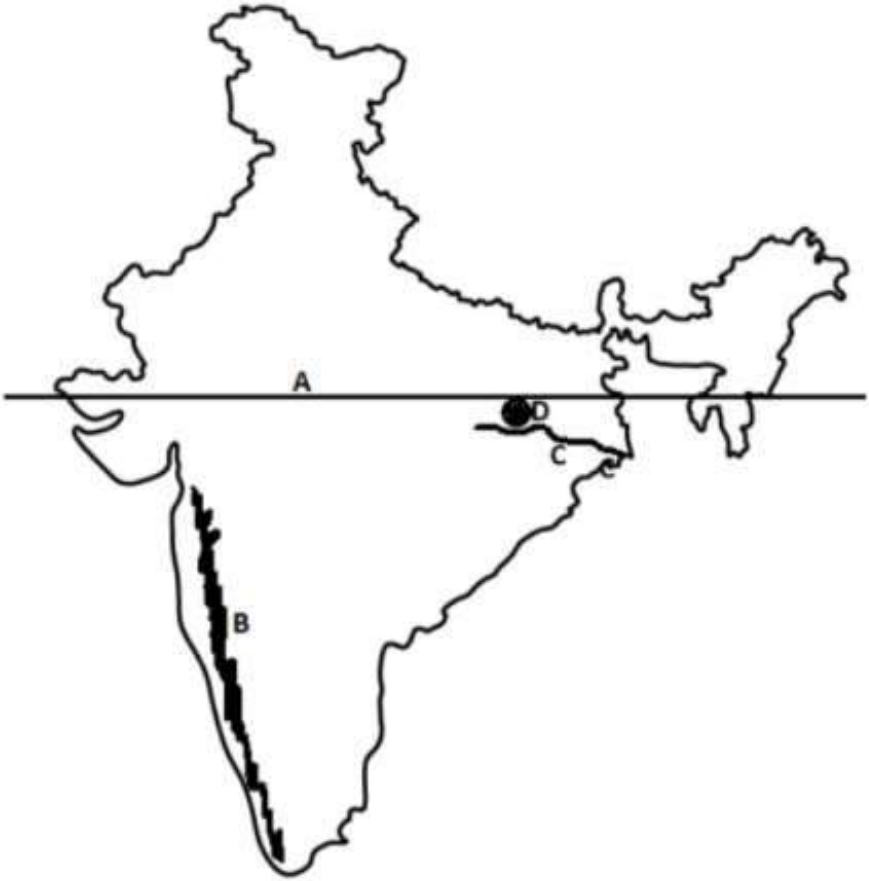

ಭಾರತದ ನಕಾಶೆ ಬಿಡಿಸಿ ಕೆಳಗಿನವುಗಳನ್ನು ಗುರುತಿಸಿ.

A) ಕರ್ಕಾಟಕ ಸಂಕ್ರಾತಿ ವೃತ್ತ

B) ಪಶ್ಚಿಮ ಘಟ್ಟಗಳು

C) ದಾಮೋದರ ನದಿ

D) ಸಿಂಗಭೂಮ್

Downloaded from scoringtarget.com

Click here for more notes

3.

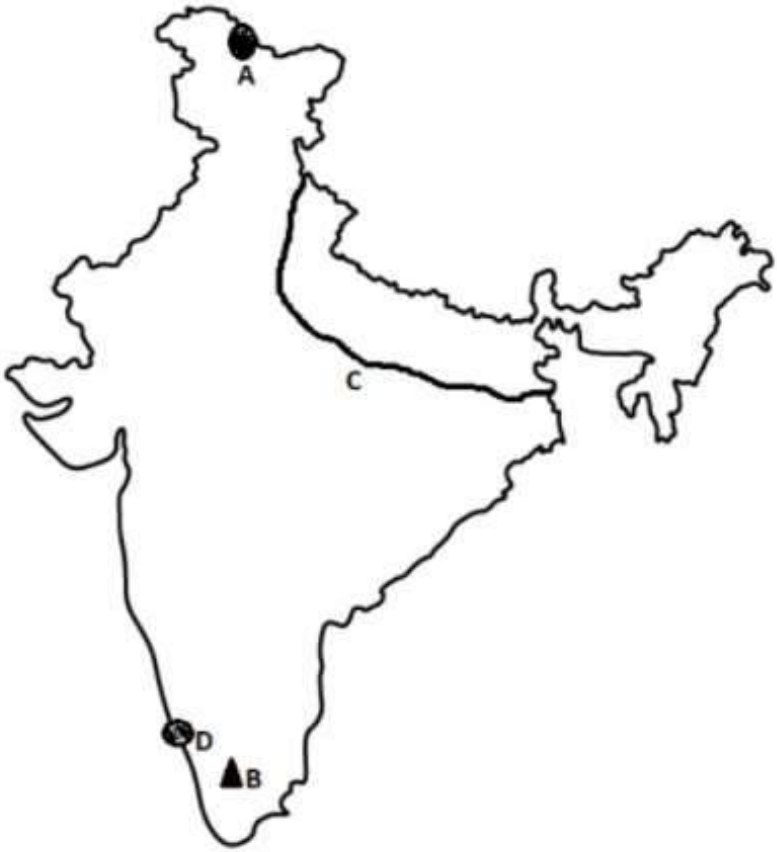

ಭಾರತದ ನಕಾಶೆ ಬಿಡಿಸಿ ಕೆಳಗಿನವುಗಳನ್ನು ಗುರುತಿಸಿ.

A) ಇಂದಿರಾ ಕೋಲ್

B) ಅಕ್ಕೈಮುಡಿ ಶೀಖರ

C) ಗಂಗಾ ನದಿ

D) ಮಂಗಳೂರು ಬಂದರು

Downloaded from scoringtarget.com

Click here for more notes

4.

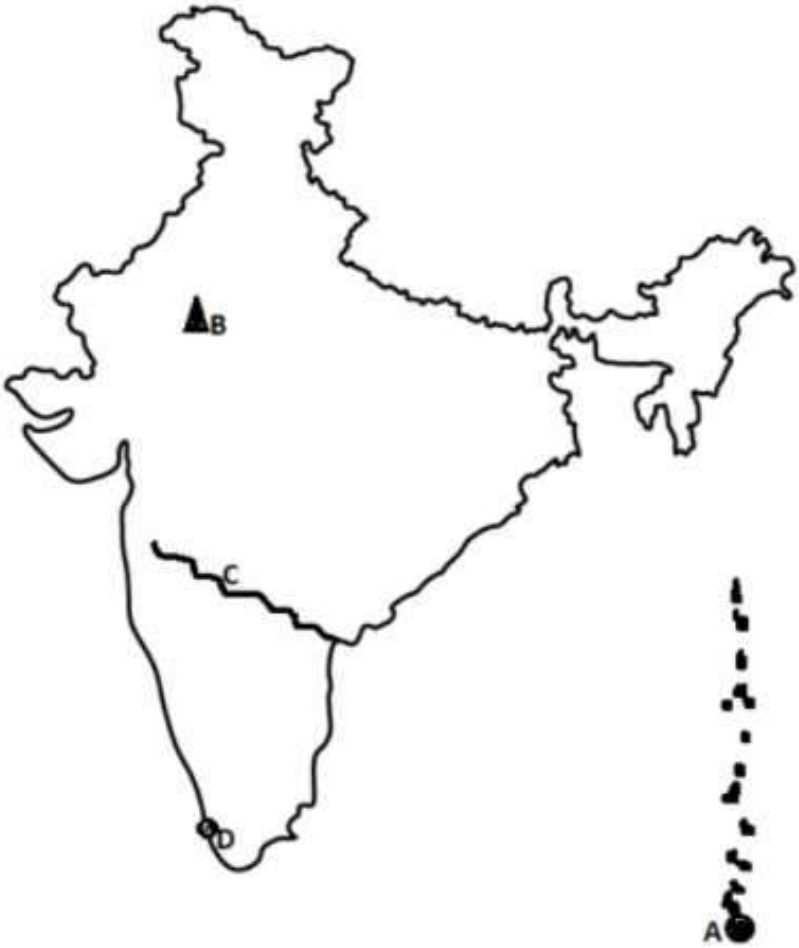

ಭಾರತದ ನಕಾತೆ ಬಿಡಿಸಿ ಕೆಳಗಿನವುಗಳನ್ನು ಗುರುತಿಸಿ.

A) ಇಂದಿರಾ ಪಾಯಿಂಟ್

B) ಗುರು ಶಿಖರ

C) ಗೋದಾವರಿ ನದಿ

D) ಕೊಚ್ಚಿ ಬಂದರು

Downloaded from scoringtarget.com

Click here for more notes

5.

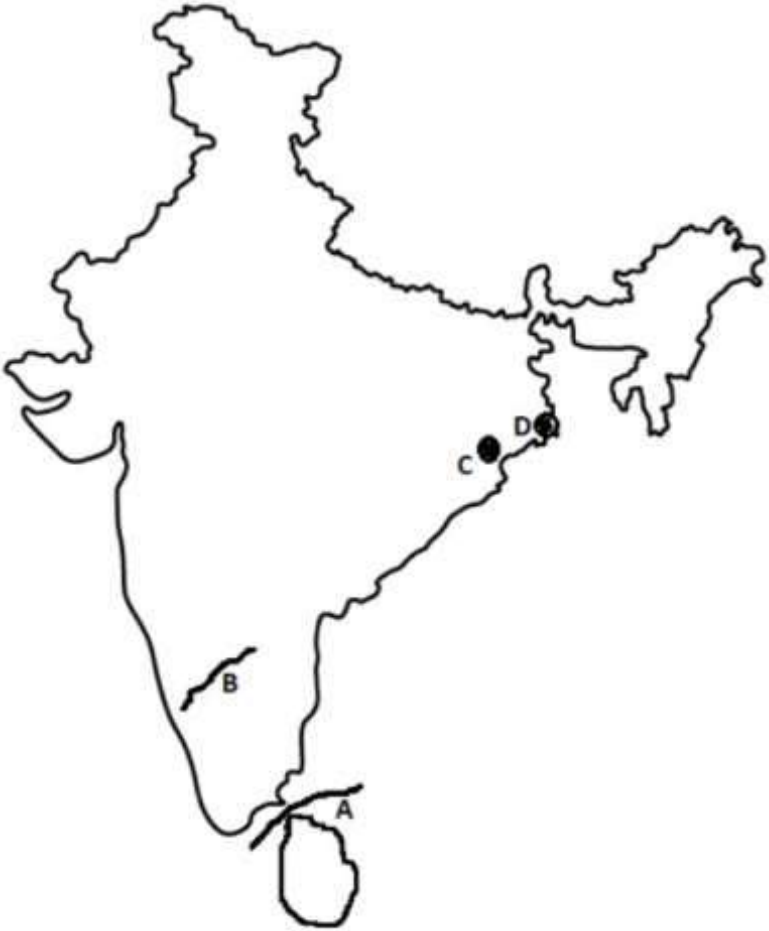

ಭಾರತದ ನಕಾಶೆ ಬಿಡಿಸಿ ಕೆಳಗಿನವುಗಳನ್ನು ಗುರುತಿಸಿ.

A) ಪಾಕ್ ಜಲಸಂಧಿ

B) ತುಂಗಭದ್ರಾ ನದಿ

C) ಕಿಯೊಂಜಾರ್

D) ಕೊಲ್ಕತ್ತಾ

Downloaded from scoringtarget.com

Click here for more notes

6.

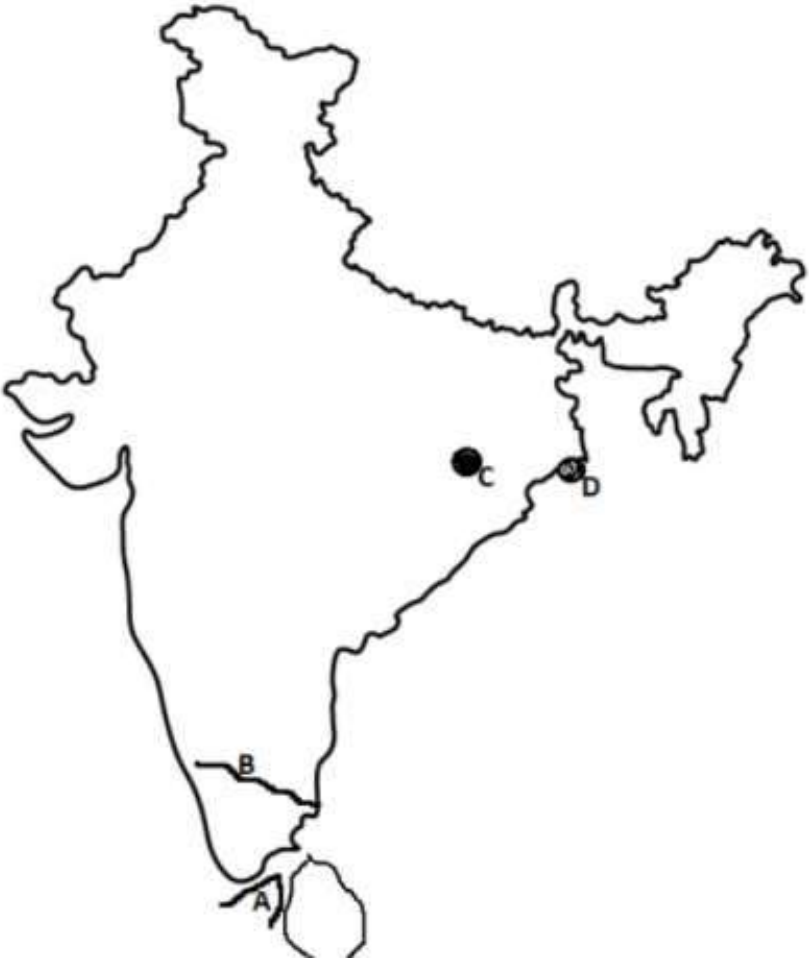

ಭಾರತದ ನಕಾಶೆ ಬಿಡಿಸಿ ಕೆಳಗಿನವುಗಳನ್ನು ಗುರುತಿಸಿ.

A) ಮನ್ನಾರ್ ಖಾರಿ

B) ಕಾವೇರಿ ನದಿ

C) ಸುಂದರ್ ಘಡ್

D) ಹಾಲ್ಡಿಯಾ ಬಂದರು.

Downloaded from scoringtarget.com

Click here for more notes

7.

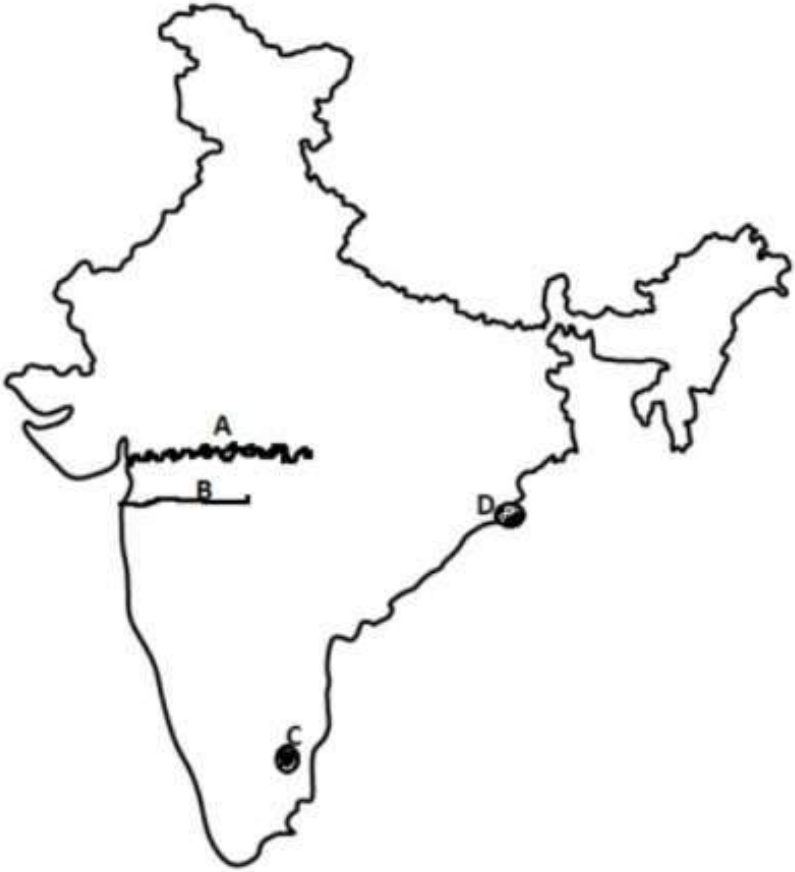

ಭಾರತದ ನಕಾಶೆ ಬಿಡಿಸಿ ಕೆಳಗಿನವುಗಳನ್ನು ಗುರುತಿಸಿ.

A) ವಿಂದ್ಯಾ ಪರ್ವತಗಳು

B) ತಾಪಿ ನದಿ

C) ಸೇಲಂ

D) ಪಾರಾದೀಪ್ ಬಂದರು

Downloaded from scoringtarget.com

Click here for more notes

8.

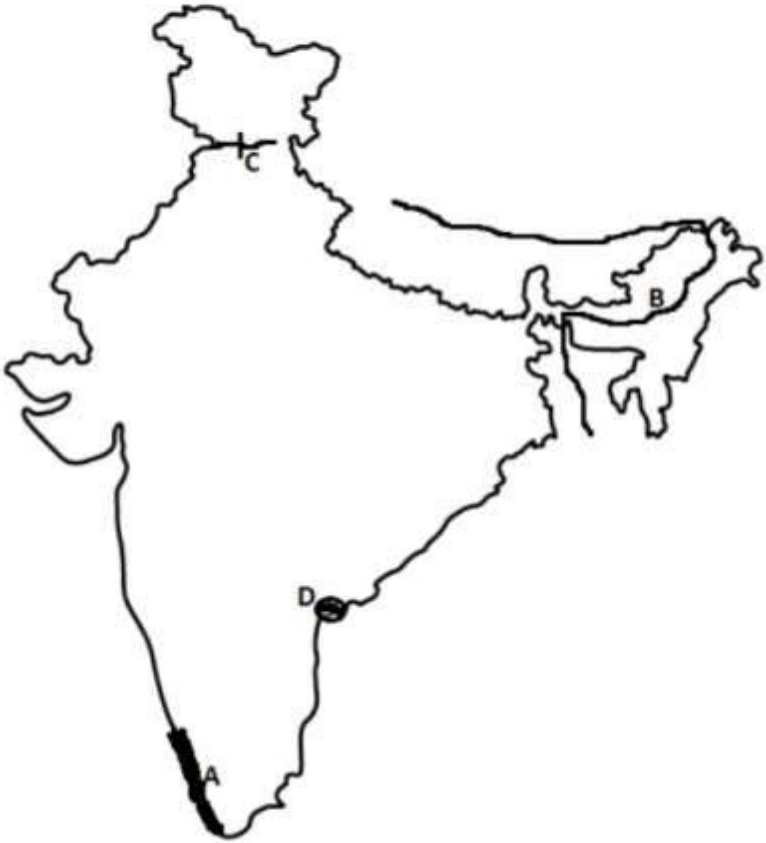

ಭಾರತದ ನಕಾಶೆ ಬಿಡಿಸಿ ಕೆಳಗಿನವುಗಳನ್ನು ಗುರುತಿಸಿ.

A) ಮಲಬಾರ್ ತೀರ

B) ಬ್ರಹ್ಮಪುತ್ರ ನದಿ

C) ಭಾಕ್ರಾ ನಂಗಲ್ ಆಣೆಕಟ್ಟು

D) ವಿಶಾಖ ಪಟ್ಟಣ

Downloaded from scoringtarget.com

Click here for more notes

9.

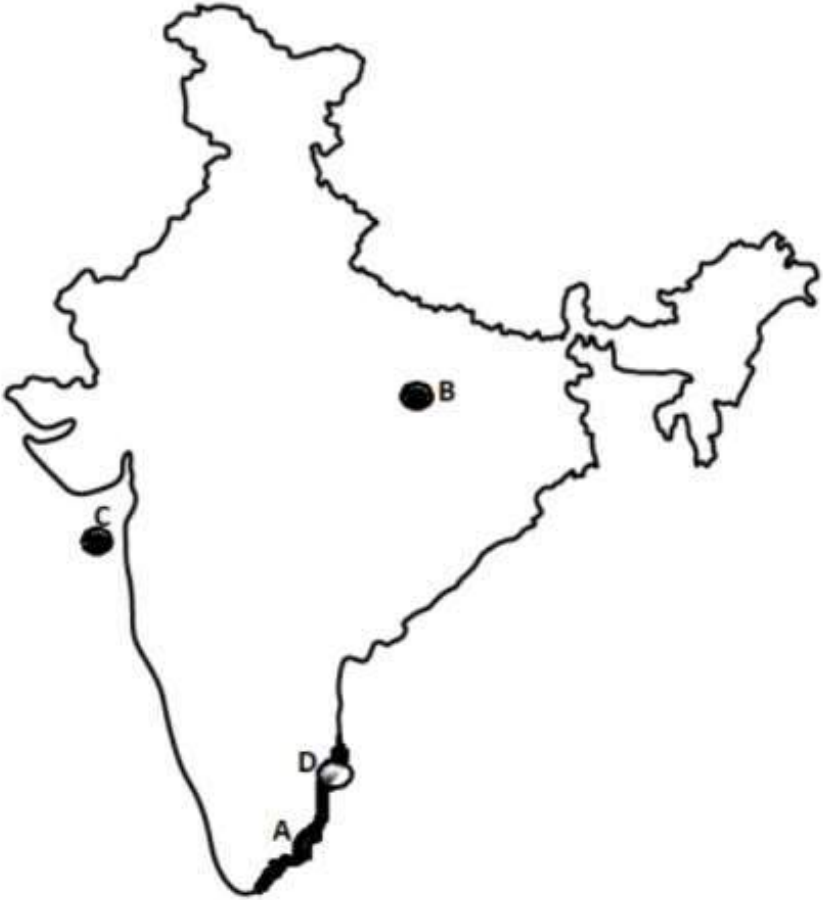

ಭಾರತದ ನಕಾಶೆ ಬಿಡಿಸಿ ಕೆಳಗಿನವುಗಳನ್ನು ಗುರುತಿಸಿ.

A) ಕೋರಮಂಡಲ ತೀರ

B) ರಿಹಾಂಡ್ ಯೋಜನೆ

C) ಬಾಂಬೆ ಹೈ

D) ಚೆನ್ನೈ

Downloaded from scoringtarget.com

Click here for more notes

10.

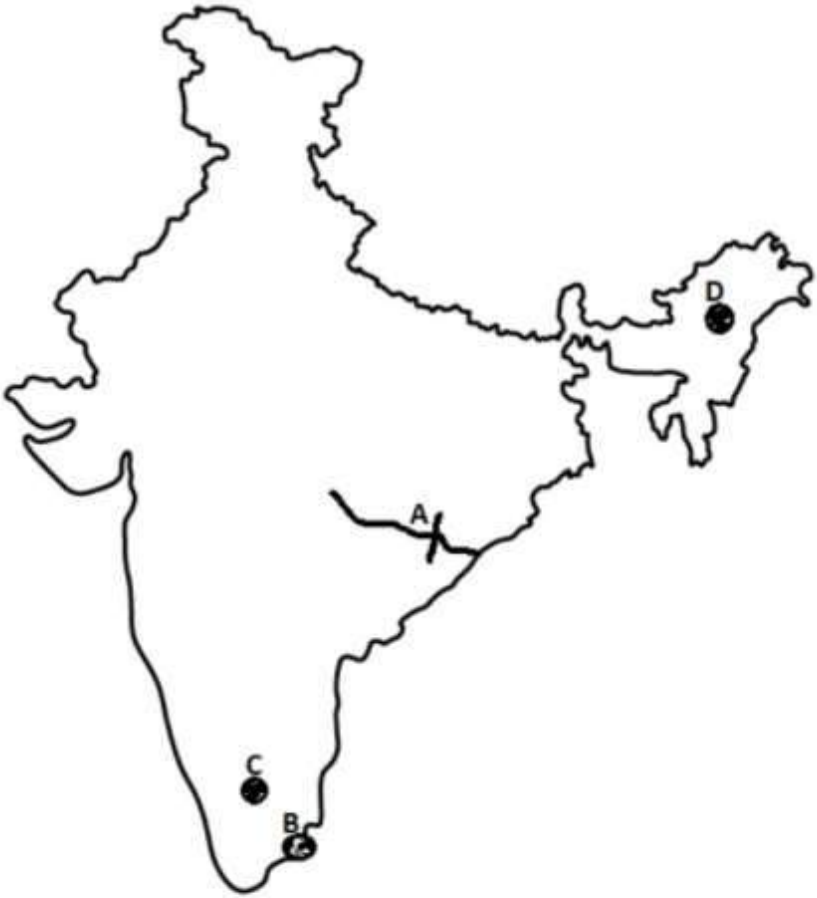

ಭಾರತದ ನಕಾಶೆ ಬಿಡಿಸಿ ಕೆಳಗಿನವುಗಳನ್ನು ಗುರುತಿಸಿ.

A) ಹಿರಾಕುಡ್ ಆಣೆಕಟ್ಟು

B) ತುತಕುಡಿ ಬಂದರು

C) ಬೆಂಗಳೂರು

D) ದಿಗ್ಬಾಯಿ

Downloaded from scoringtarget.com

Click here for more notes

11.

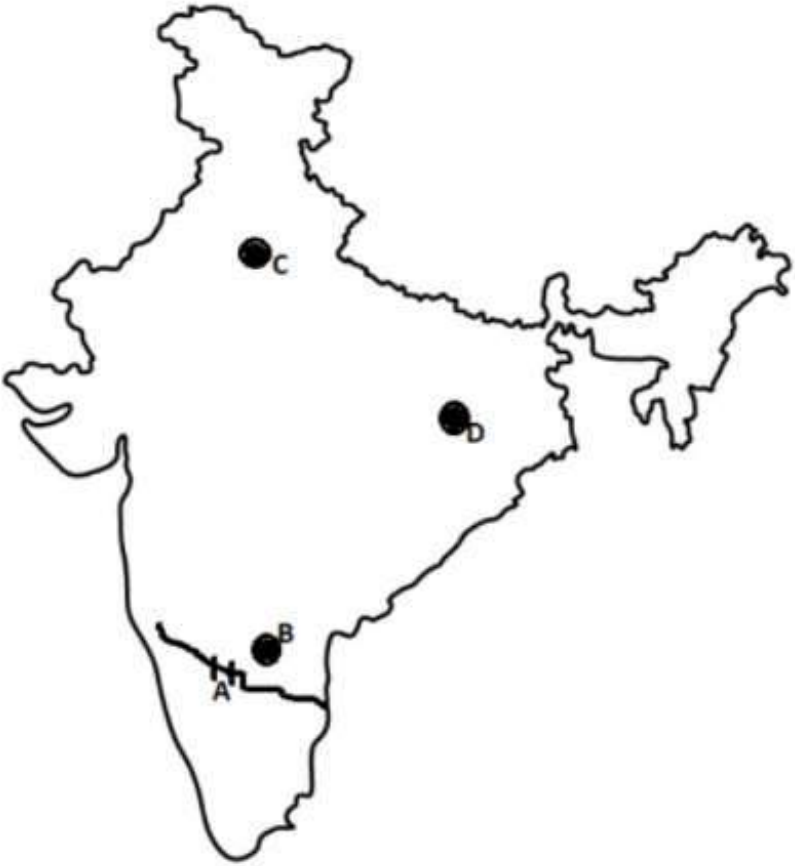

ಭಾರತದ ನಕಾಶೆ ಬಿಡಿಸಿ ಕೆಳಗಿನವುಗಳನ್ನು ಗುರುತಿಸಿ.

A) ಕೃಷ್ಣಾ ಮೇಲ್ದಂಡೆ ಯೋಜನೆ

B) ಹೈದರಾಬಾದ್

C) ದೆಹಲಿ

D) ಬೊಕಾರೋ

Downloaded from scoringtarget.com

Click here for more notes

12.

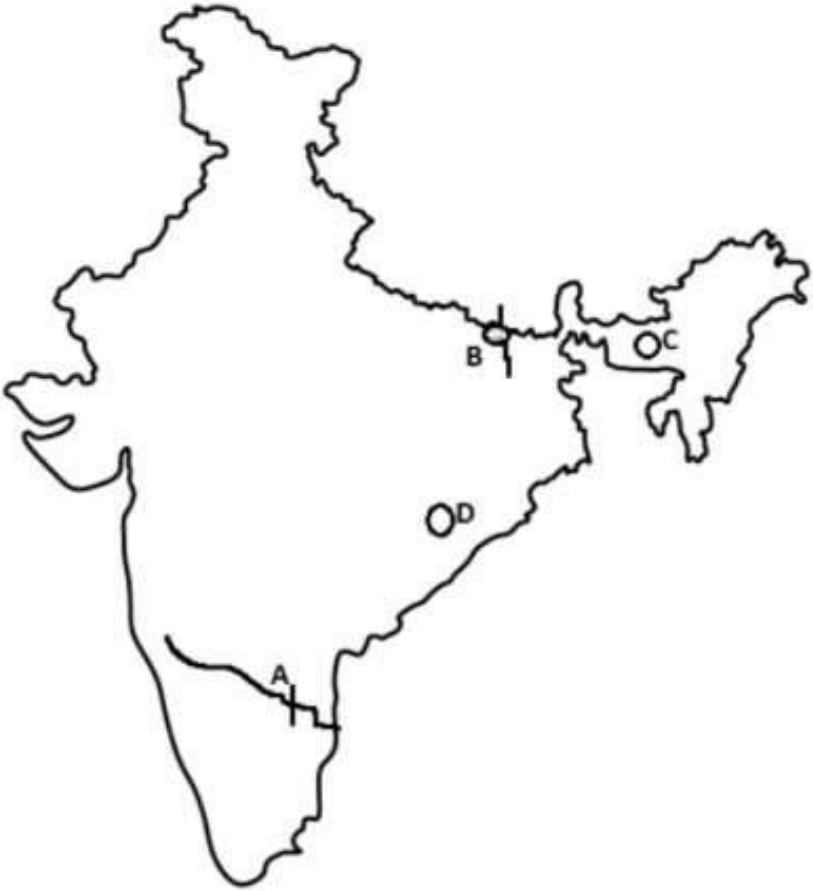

ಭಾರತದ ನಕಾತೆ ಬಿಡಿಸಿ ಕೆಳಗಿನವುಗಳನ್ನು ಗುರುತಿಸಿ.

A) ನಾಗಾರ್ಜುನ ಸಾಗರ ಯೋಜನೆ

B) ಕೋಸಿ ಯೋಜನೆ

C) ಗುವಾಹಾಟಿ

D) ಕೋರಾಪಾಟ್

Downloaded from scoringtarget.com